Prénom : ..... Date : .....

MATHEMATIQUES 10 (géométrie)

Reproduis les figures ci-dessous.

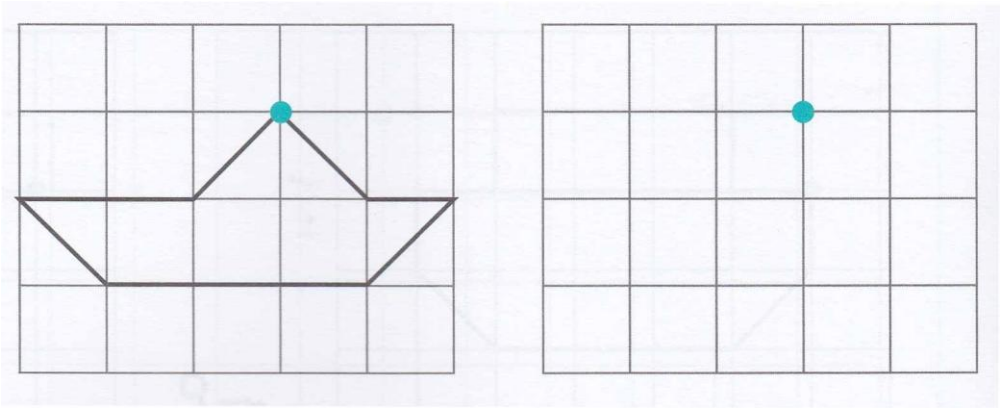

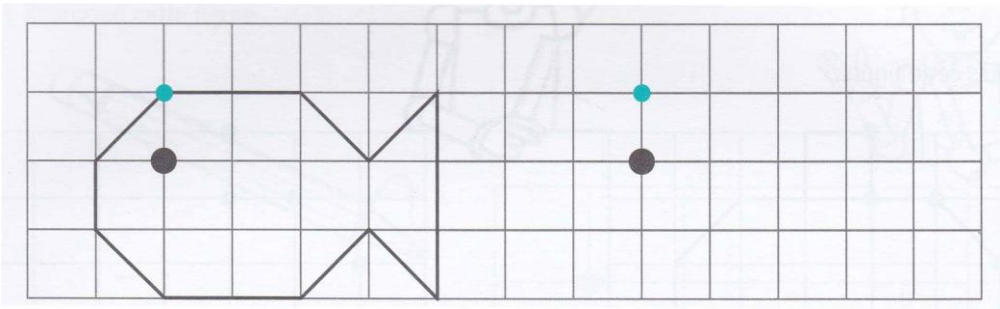

Continue la frise en alternant 2 couleurs (au choix).

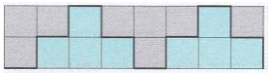

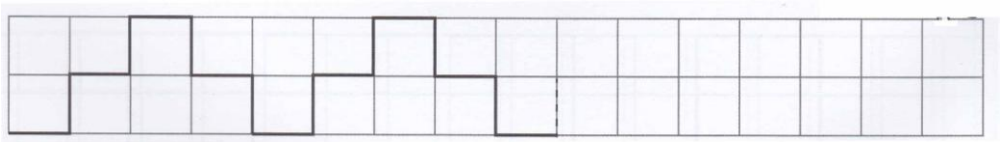

Prénom : ..... Date : .....

MATHEMATIQUES 11 (géométrie)

Colorie les voitures qui sont à droite de la maison.

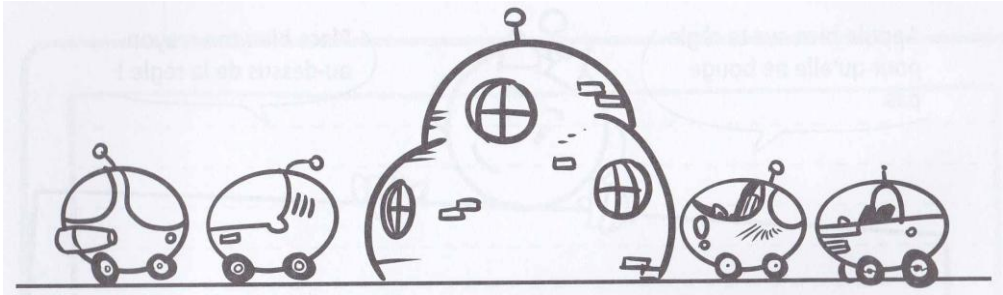

Colorie les maisons qui sont à gauche du lampadaire.

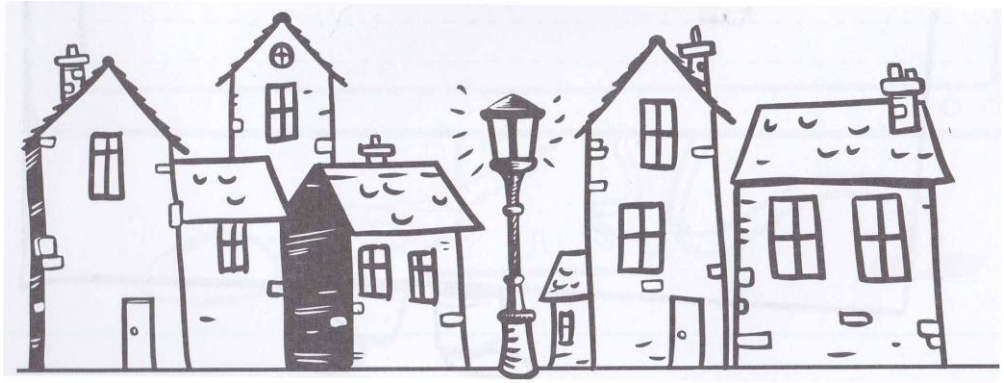

Prénom : ..... Date : .....

MATHEMATIQUES 12 (géométrie)

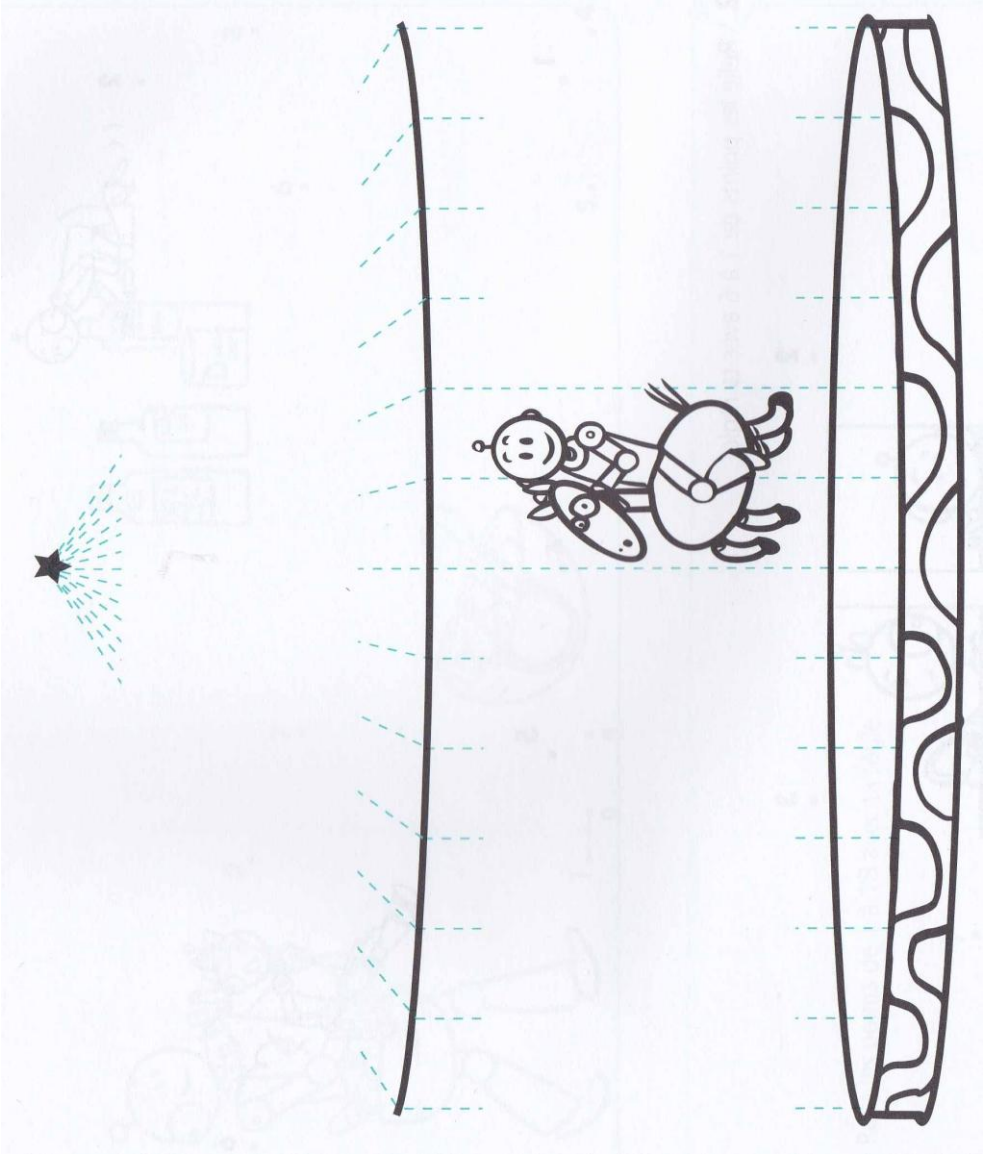

Relie les pointillés avec ta règle pour terminer le manège.

Prénom : ..... Date : .....

MATHEMATIQUES 13 (géométrie)

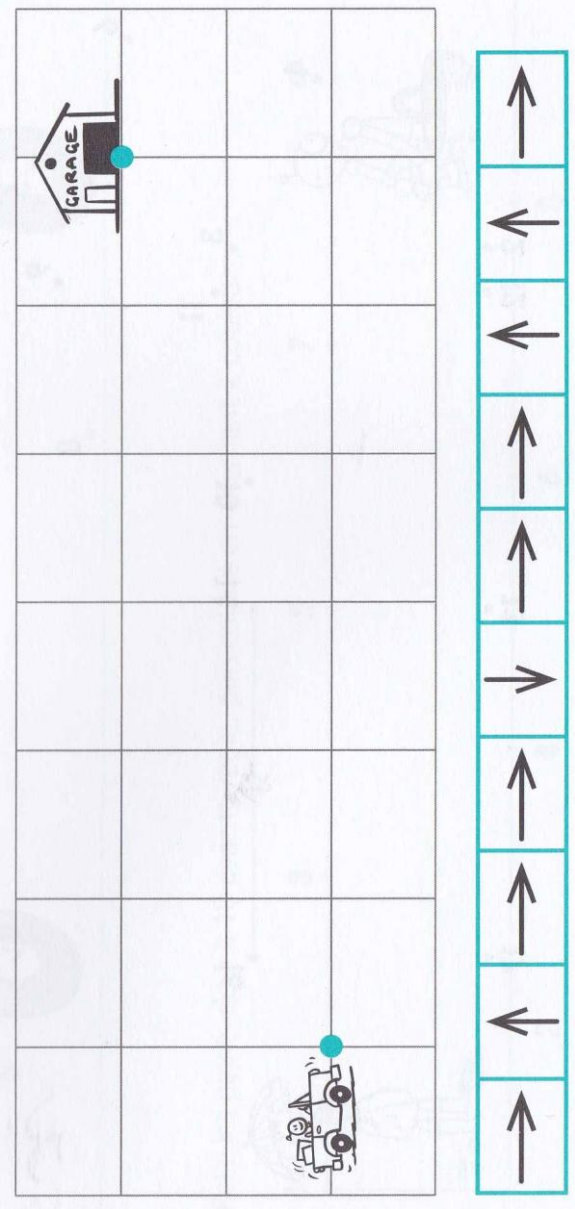

Trace le chemin de Tirobot.